SACA LA CUENTA

Escribe cuantas unidades hay de cada uno

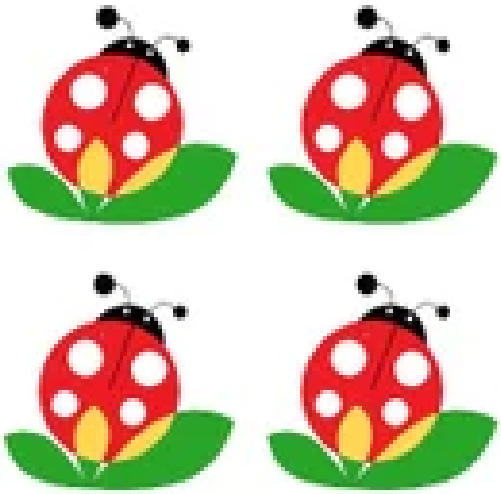

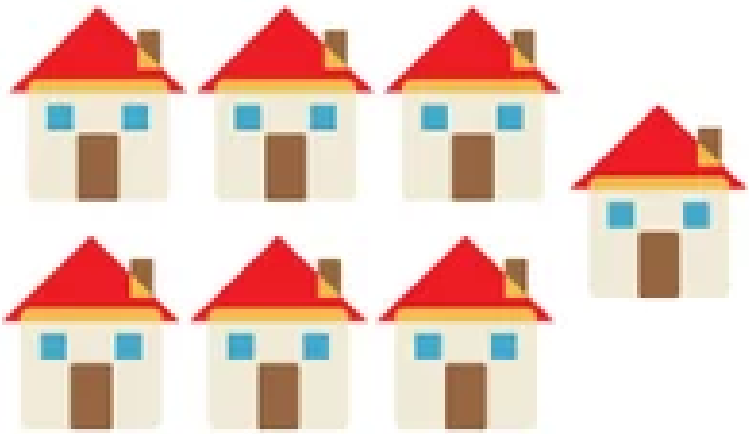

_____ _____

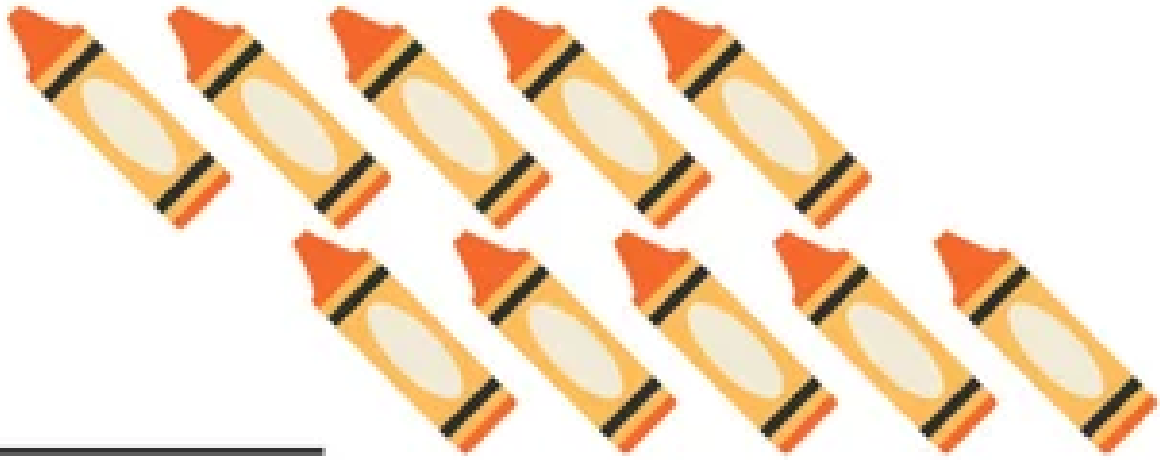

_____

Más recursos en:

www.webdelmaestro.com