ACTIVIDADES MATEMÁTICAS

5–6 años

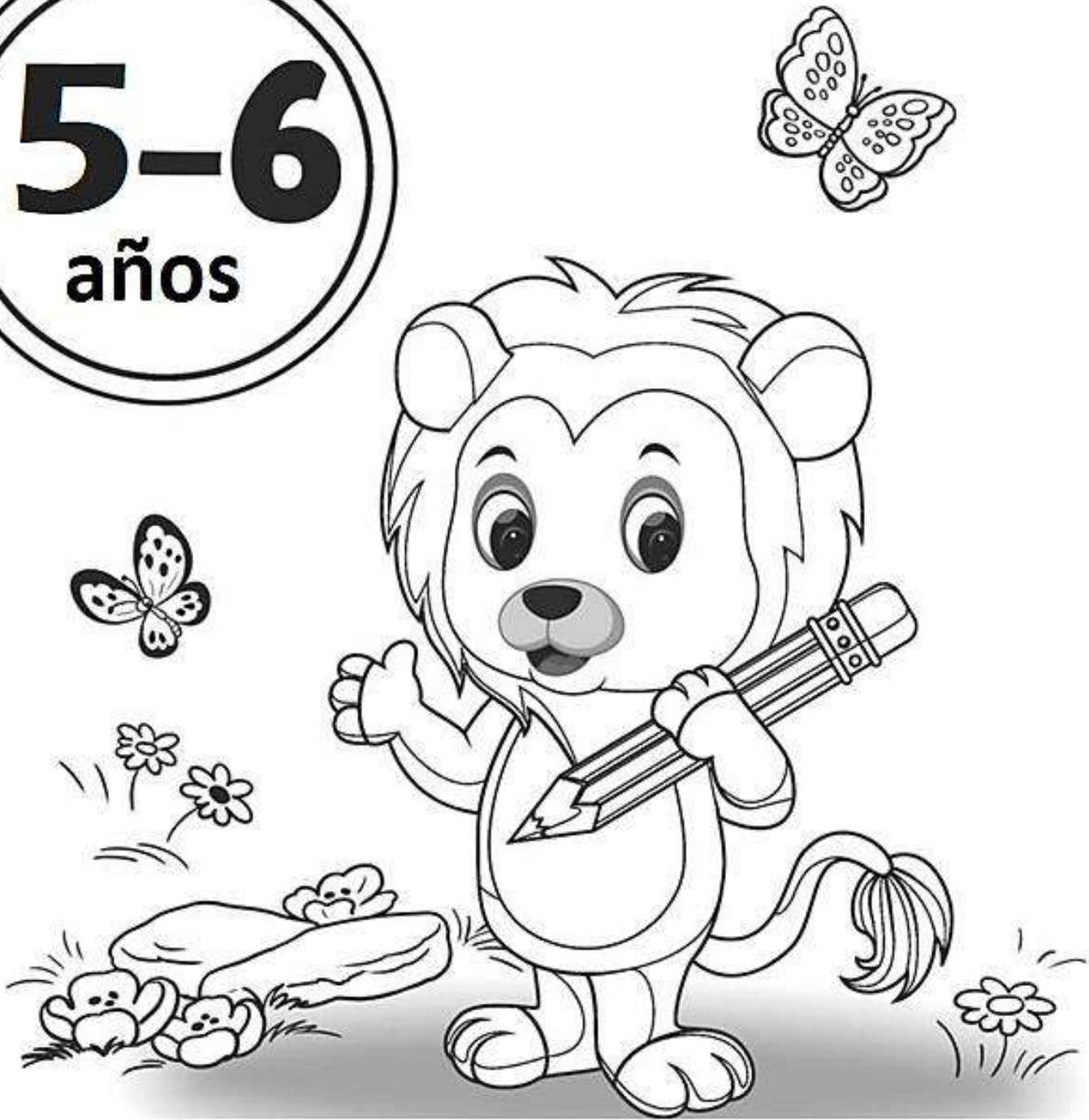

NOMBRE:

NOMBRE:

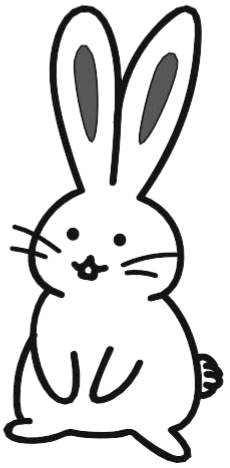

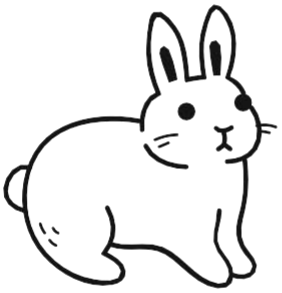

Completa las series hacia adelante y hacia atrás.

1 2 3 ◯ ◯ 6 ◯ 8

9 ◯ 7 6 ◯ ◯

◯ 3 4 ◯ 6 ◯

8 7 ◯ 5 ◯ 3 2 ◯

4 ◯ 6 7 ◯ ◯

◯ 8 ◯ 6 5 ◯ 3 ◯

NOMBRE:

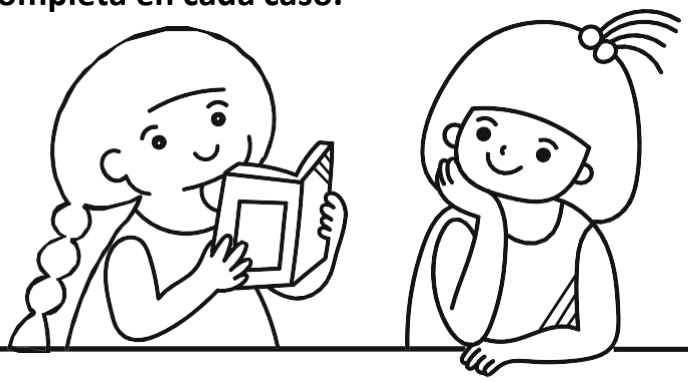

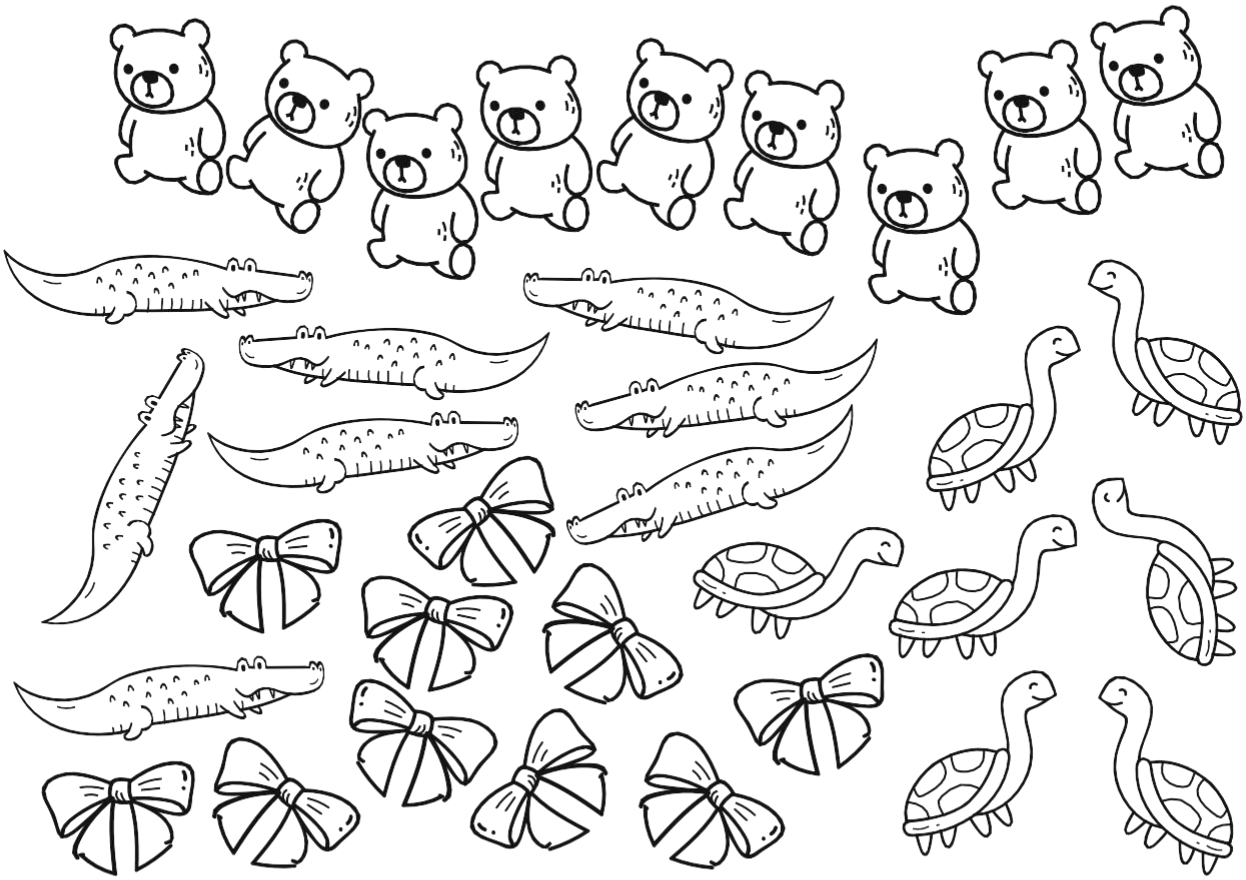

¿Cuántos hay? Cuenta y completa en cada caso.

osos ◯ **lazos** ◯

cocodrilos ◯ **tortugas** ◯

© Copyright WEBDELMAESTRO.COM

NOMBRE:

Rodea solo las decenas.

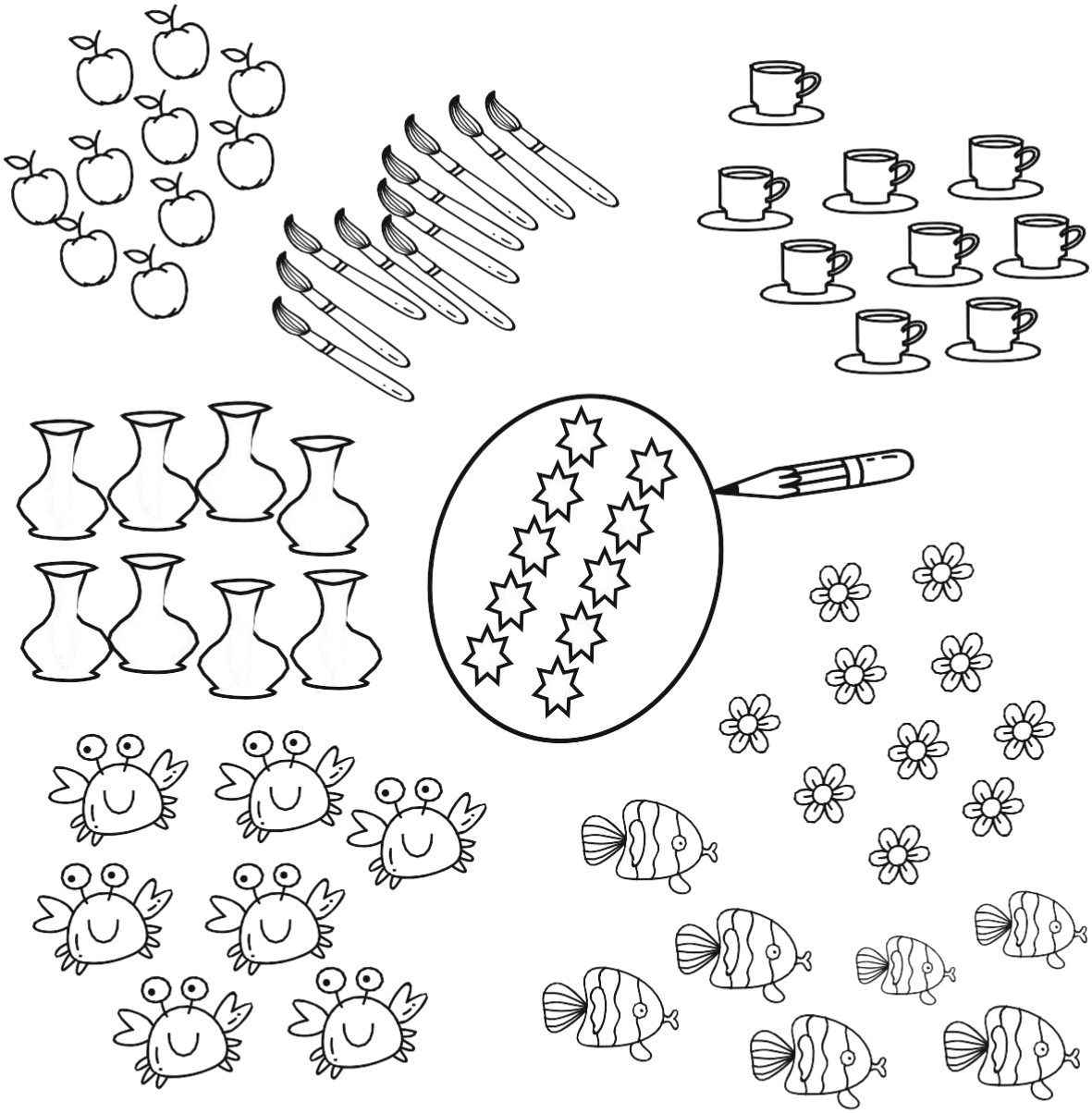

Completa las series hacia adelante y hacia atrás.

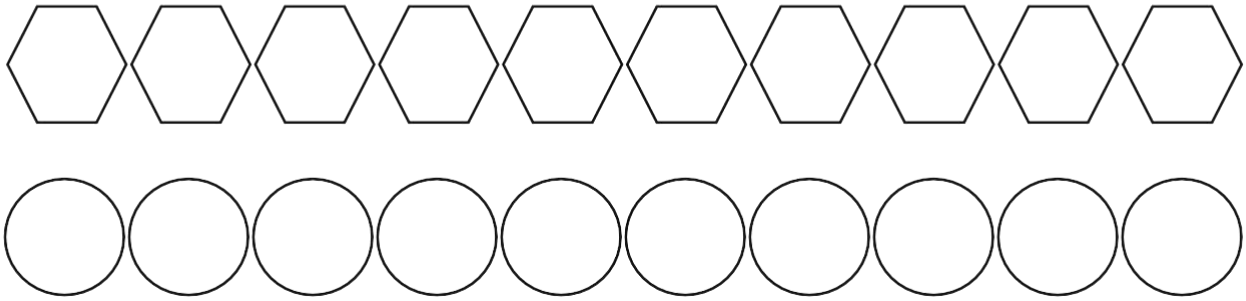

NOMBRE:

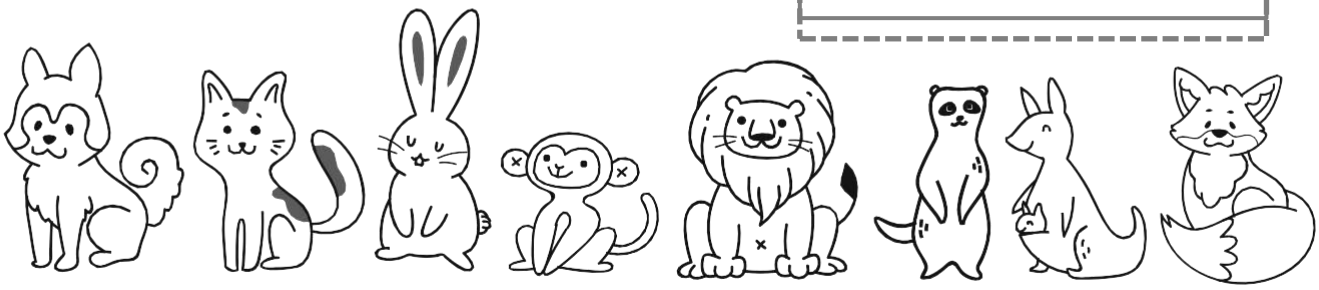

Observa la fila de animales y contesta utilizando números ordinales.

¿Qué animal se encuentra antes del quinto?

¿Qué lugar ocupa el gatito?

¿Qué animal está situado antes del octavo en la fila?

¿Qué animal está entre el tercero y el quinto?

¿Qué animal está situado después del quinto pero antes del séptimo?

¿Qué animal se sitúa antes del octavo pero después del sexto?

¿Qué lugar ocupa el zorro?

¿Qué animal está entre el primero y el tercero?

© Copyright WEBDELMAESTRO.COM

NOMBRE:

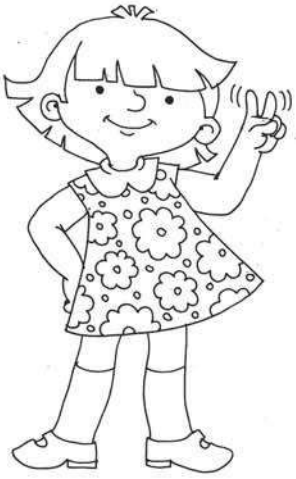

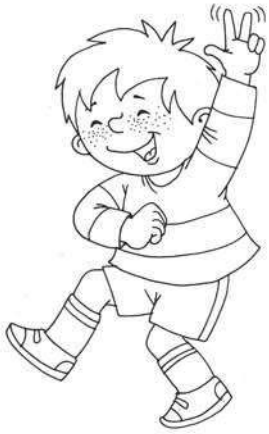

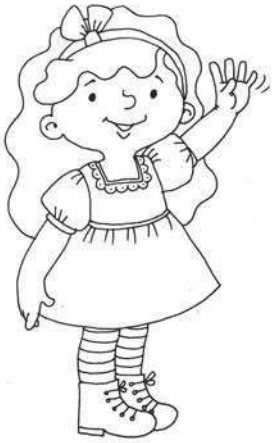

Completa.

2	
	0
1	

2	
	1
2	

2	
2	
	0

3	
1	
2	
	1

3	
	3
0	
	2

3	
3	
2	
1	

4	
0	
	2
1	
	4

4	
	2
	1
4	
	3

4	
4	
	3
1	
2	

NOMBRE:

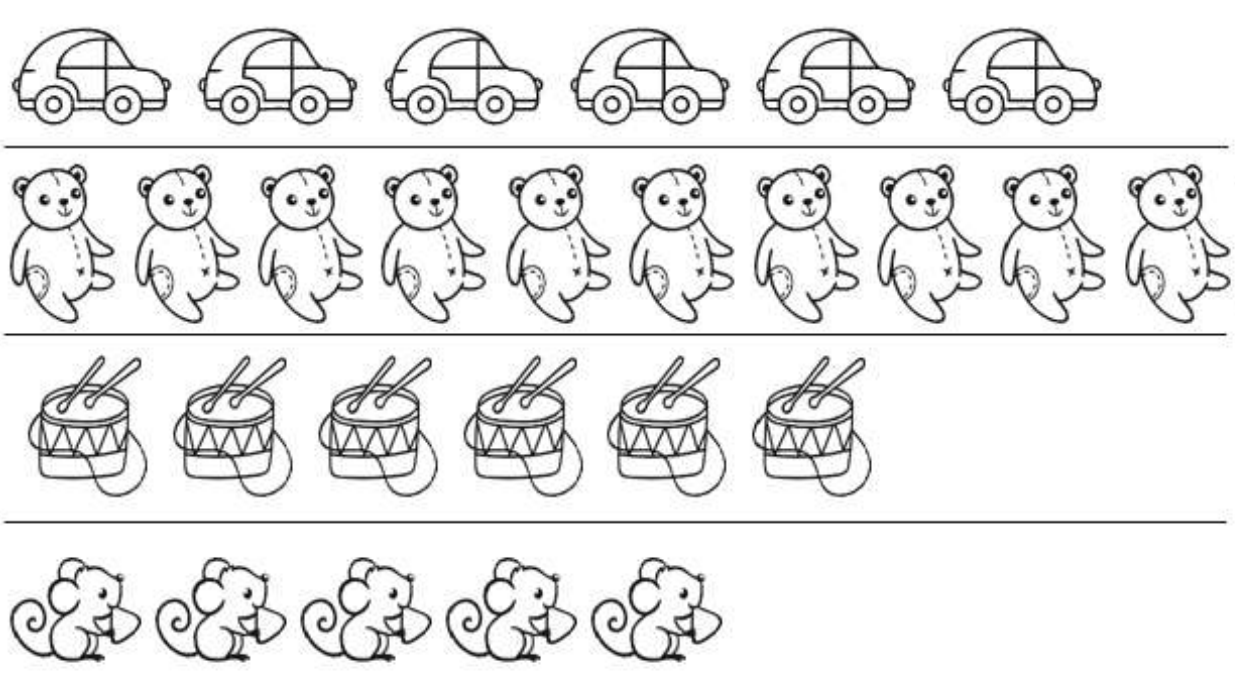

Colorea de color verde el cuadrado donde hay más; de color rojo el cuadrado donde hay menos y de color verde los cuadrados donde hay igual cantidad.

	Dibuja menos	Dibuja más	Dibuja tantos como
☆ ☆ ☆			
○ ○ ○ ○ ○ ○			

© Copyright WEBDELMAESTRO.COM

NOMBRE:

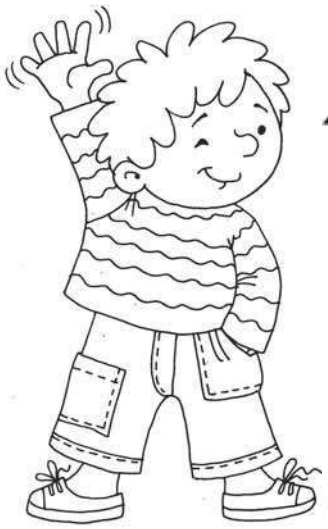

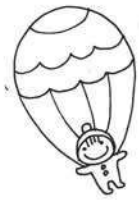

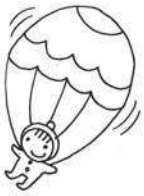

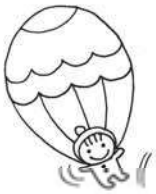

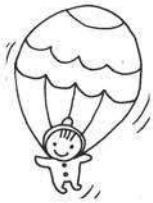

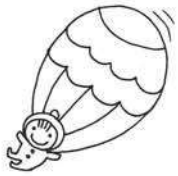

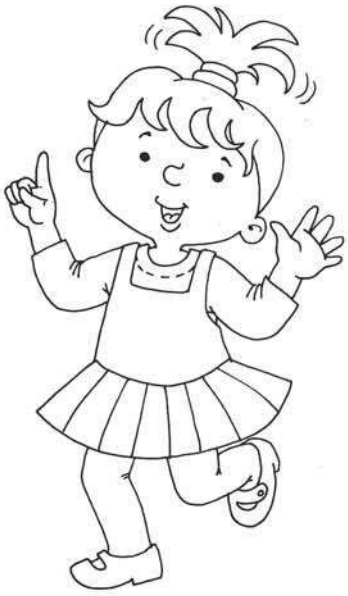

Completa.

5	
4	
	5
	2
3	
	1

5	
	3
	4
0	
1	
	2

5	
1	
3	
	2
4	
	0

6	
	4
1	
	2
6	
	5
3	

6	
2	
1	
	3
4	
	0
	5

6	
	3
4	
5	
0	
	2
	1

© Copyright WEBDELMAESTRO.COM