NOMBRE:

- Une cada elemento con su pareja. ¿Cuántos quedan sin unir?

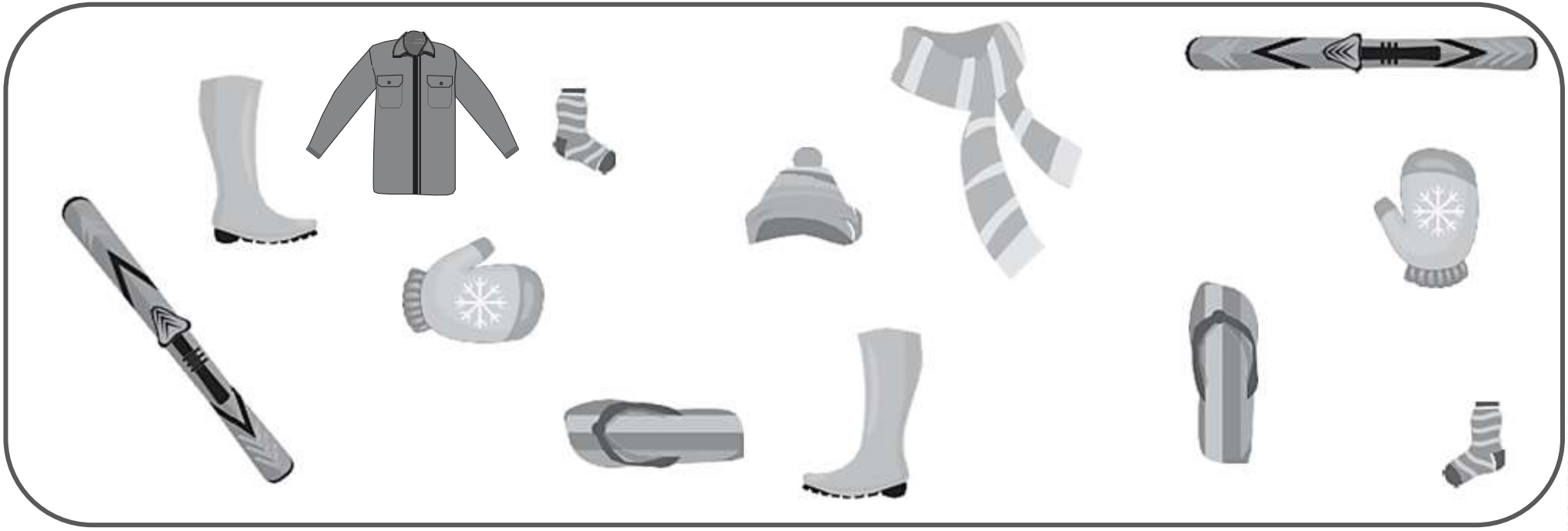

- Sigue las series.

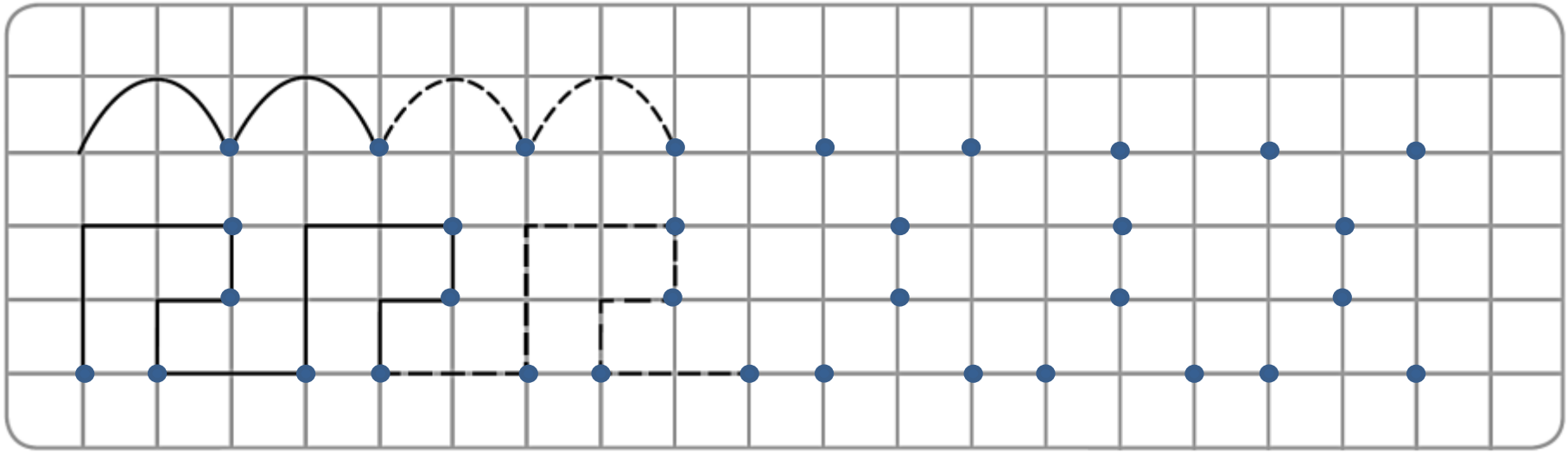

© Copyright WEBDELMAESTRO.COM

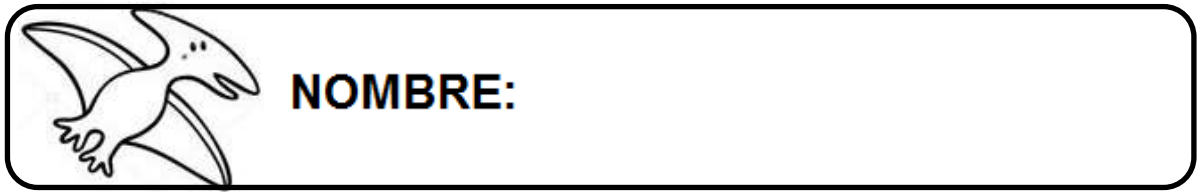

- Rodea el gato de Nadia. Él no es peludo, no es pequeño y no tiene rayas.

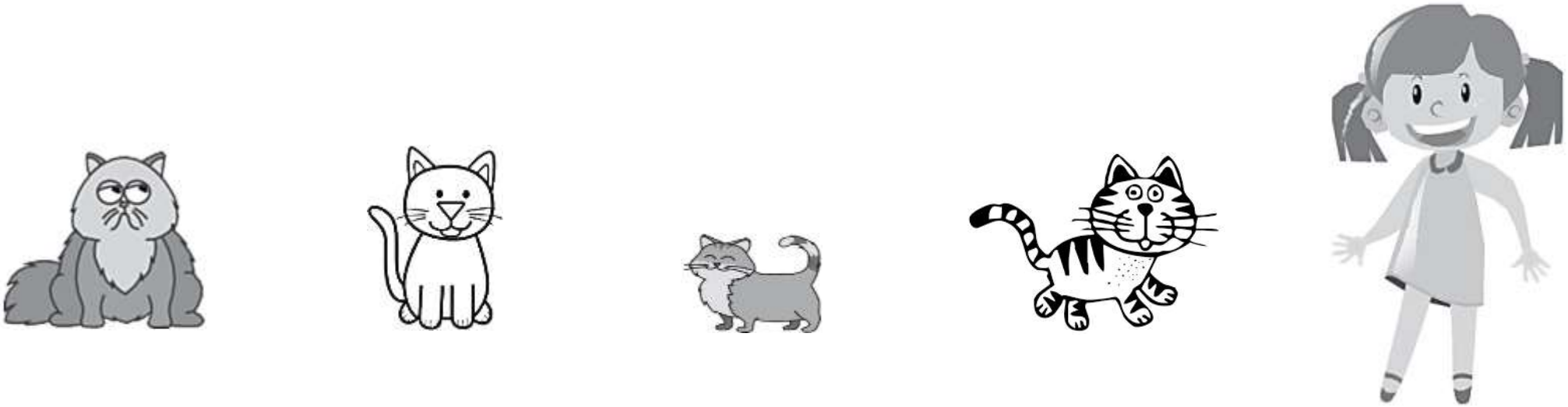

- Colorea el número adecuado en cada caso.

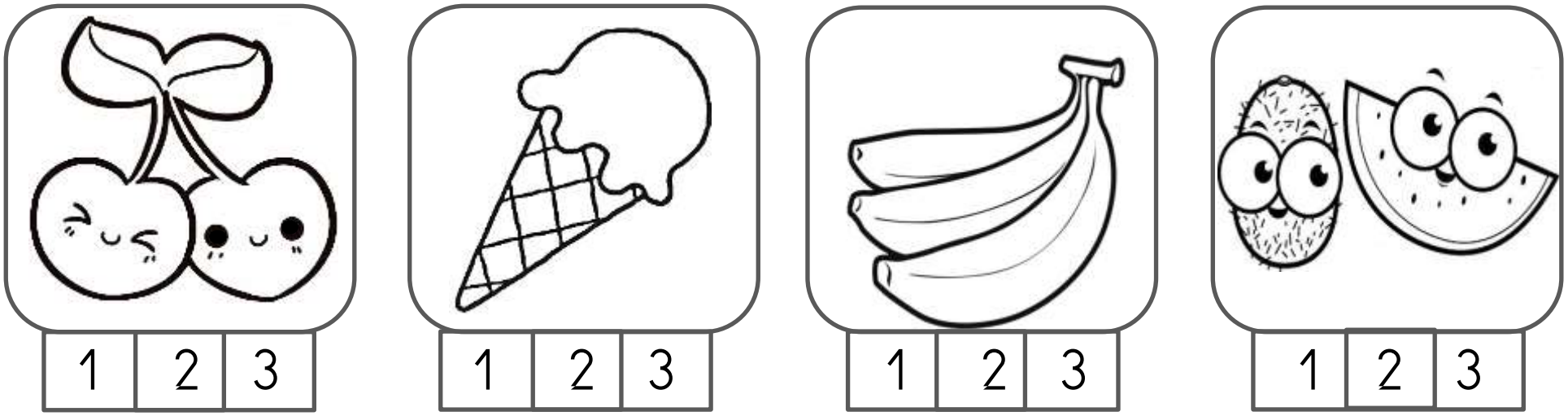

© Copyright WEBDELMAESTRO.COM

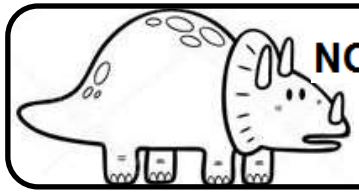

NOMBRE:

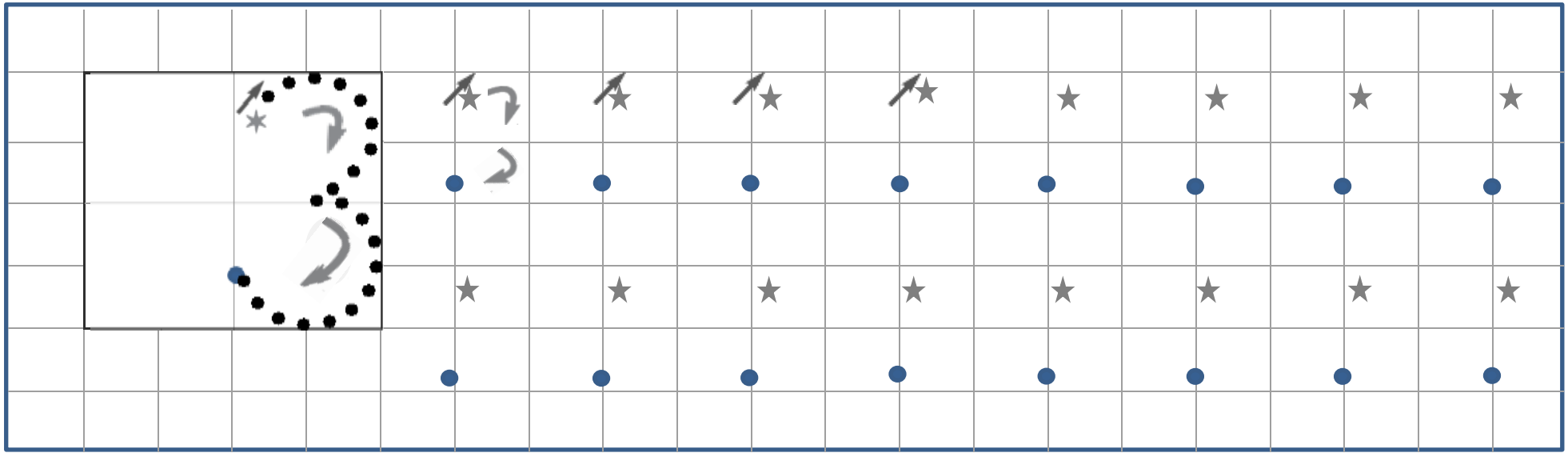

Traza el número 3.

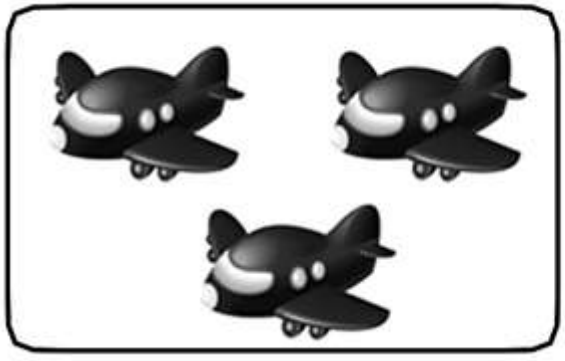

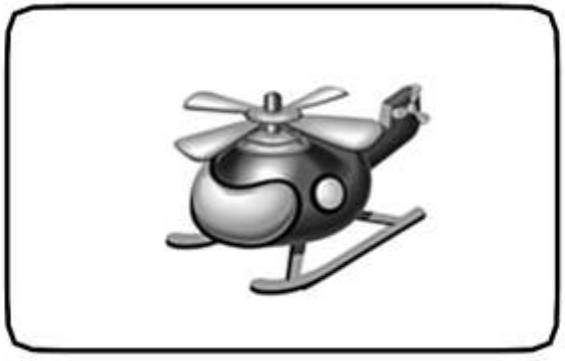

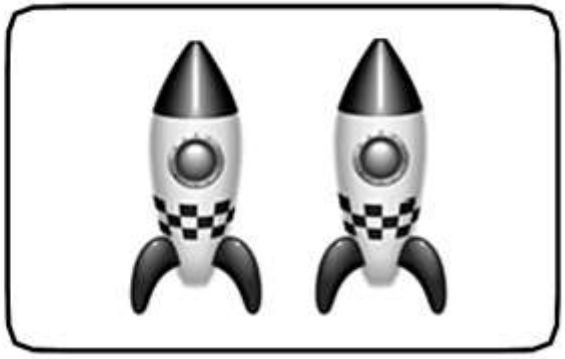

Relaciona con su número.

1 2 3

© Copyright WEBDELMAESTRO.COM

NOMBRE:

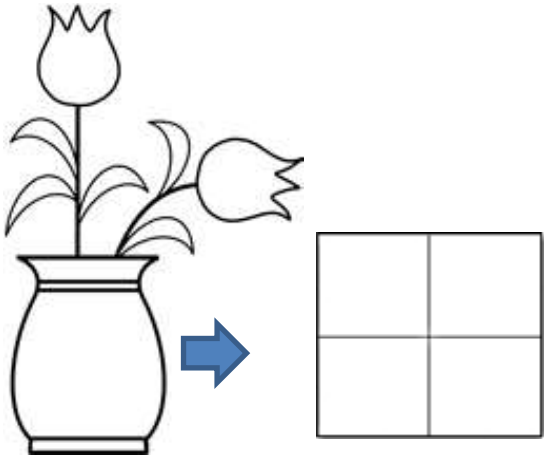

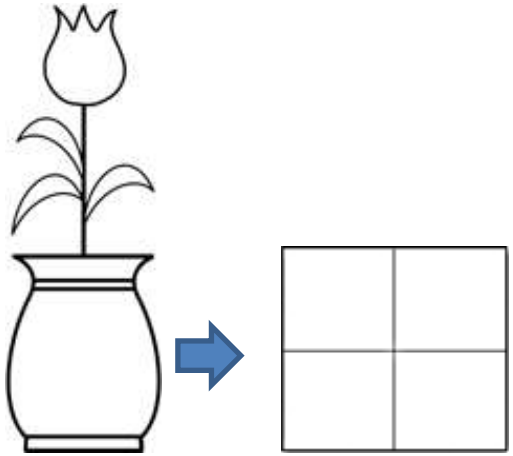

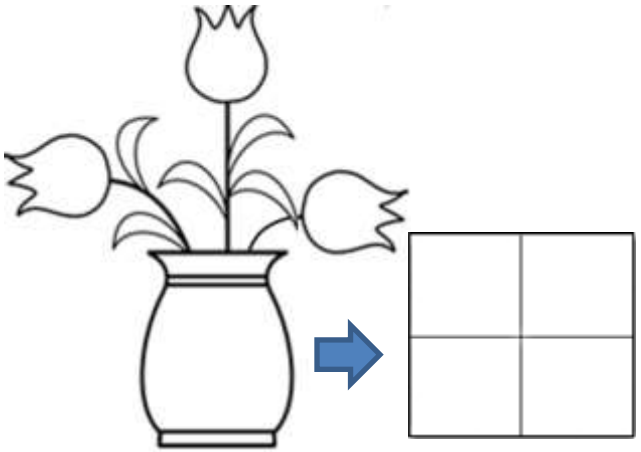

- Escribe el número de flores que tiene cada jarrón. Colorea de amarillo el jarrón que tiene más flores y de azul el que tiene menos.

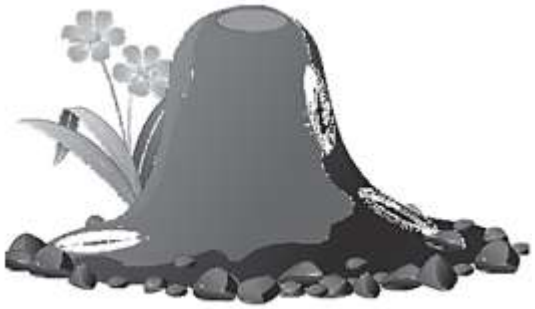

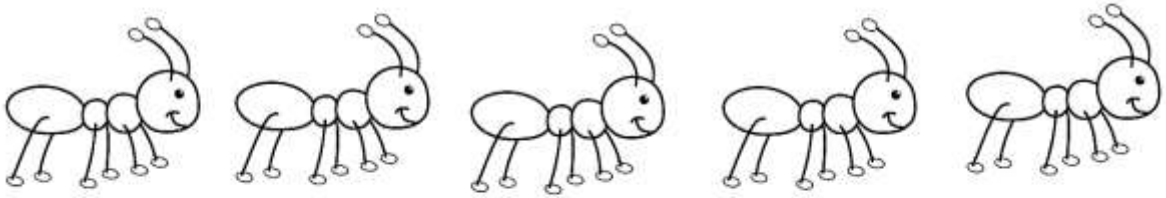

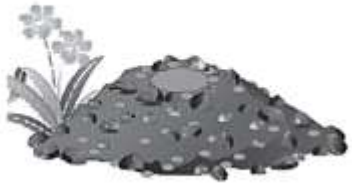

- La primera y la segunda hormiga van al hormiguero grande y las demás al pequeño.
  Une con líneas cada hormiga con su hormiguero.
  ¿Cuántas hormigas van al hormiguero grande? ¿Cuántas van al pequeño?

© Copyright WEBDELMAESTRO.COM

NOMBRE:

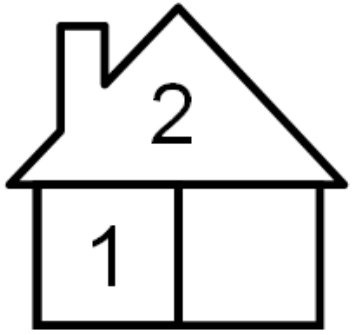

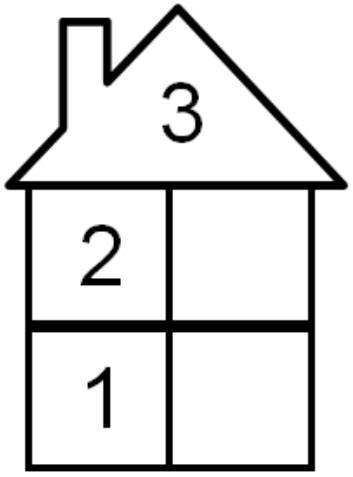

- La suma de los números de cada piso de la casa debe ser igual que el número del techo. Escríbelos.

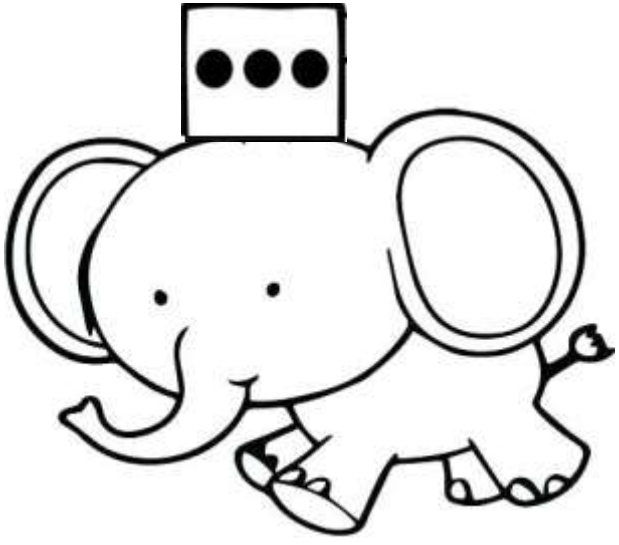

- Resuelve y completa las operaciones.

1 + 1 = ____	3 − ☐ = ____
2 − 1 = ____	1 + 2 = ____
2 + 1 = ____	3 − 2 = ____

© Copyright WEBDELMAESTRO.COM

NOMBRE:

- Repasa los signos “mayor que” (>) y “menor que”(<).

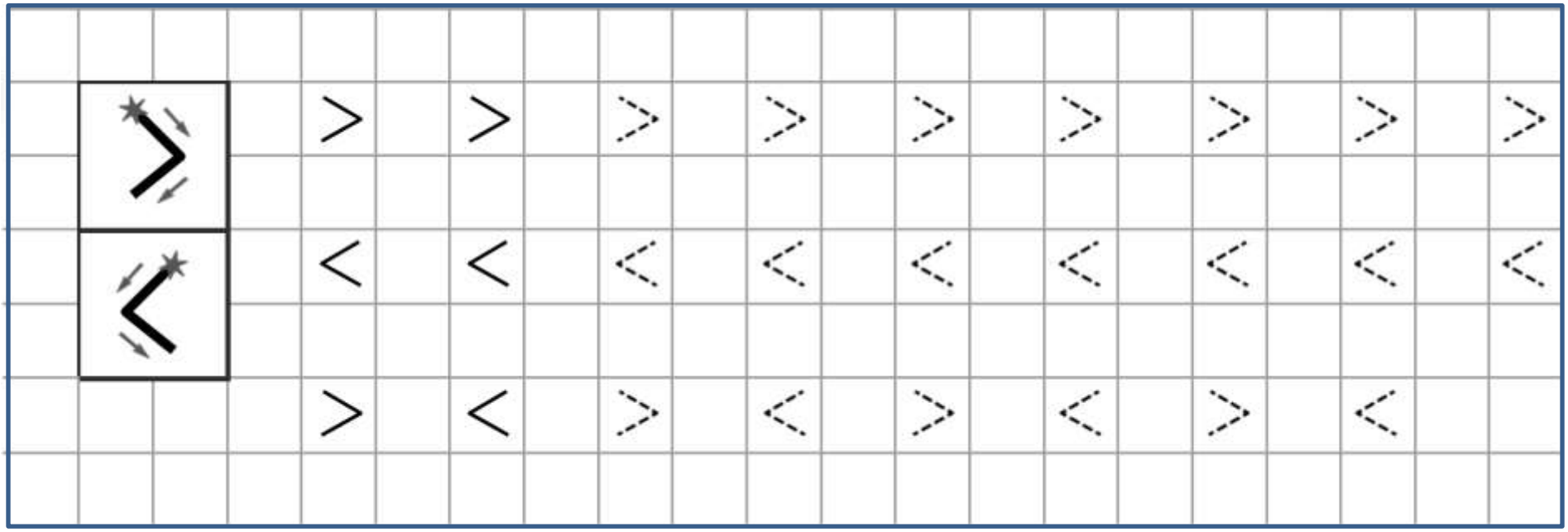

- Completa con los signos

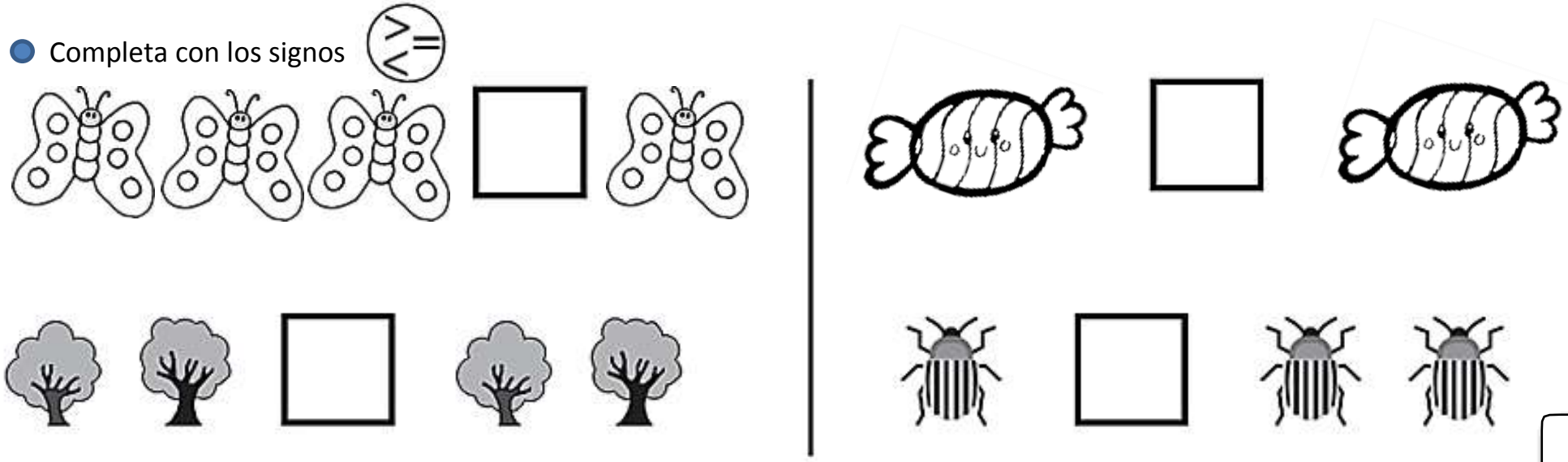

© Copyright WEBDELMAESTRO.COM