Nombre: **Fecha:**

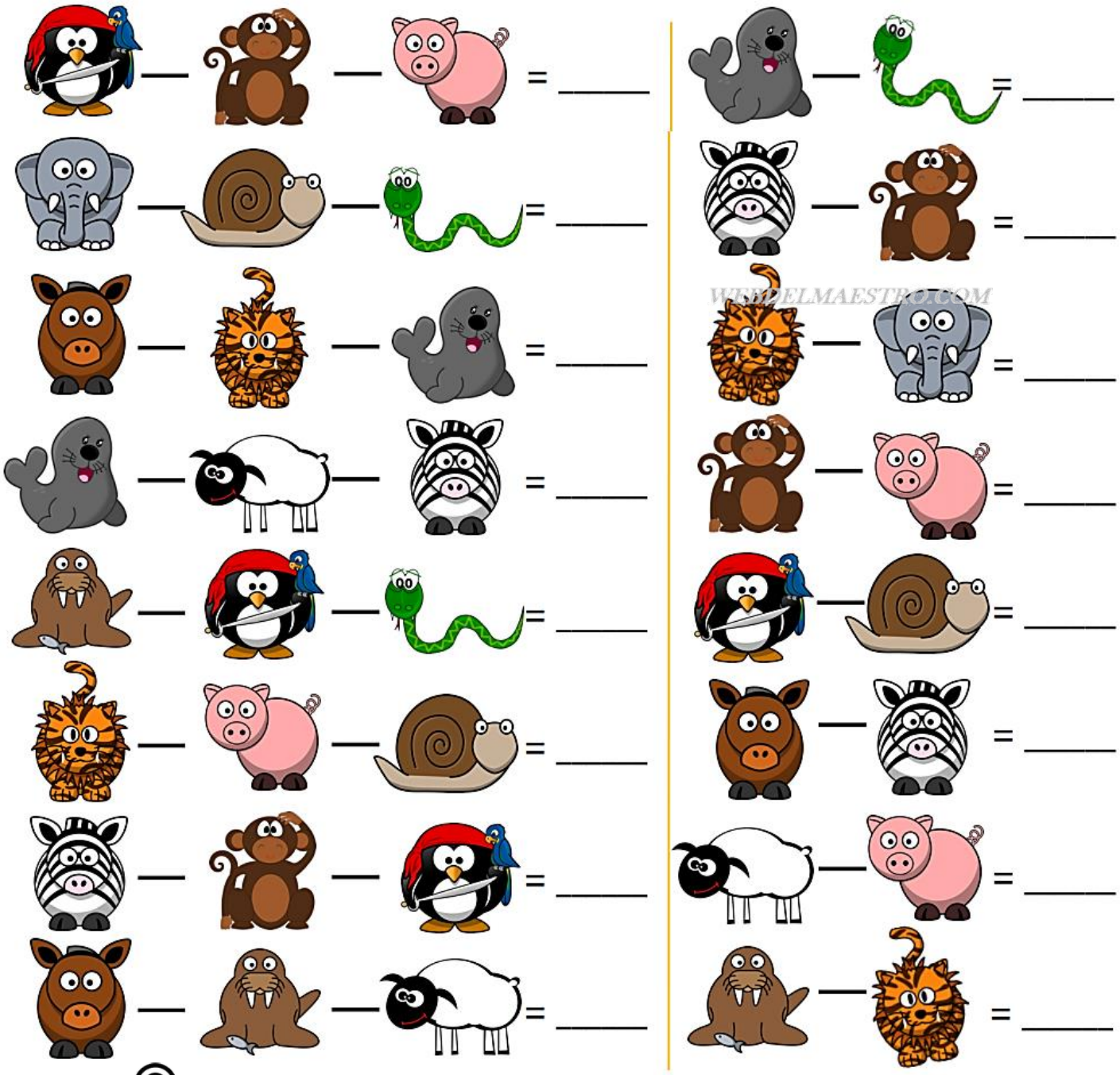

Haz las restas teniendo en cuenta los códigos de cada animal

1000	100	25	10	400	55
50	500	60	800	300	150

© Copyright 2017 WEBDELMAESTRO.COM