Nombre _____ Fecha _____

Problema

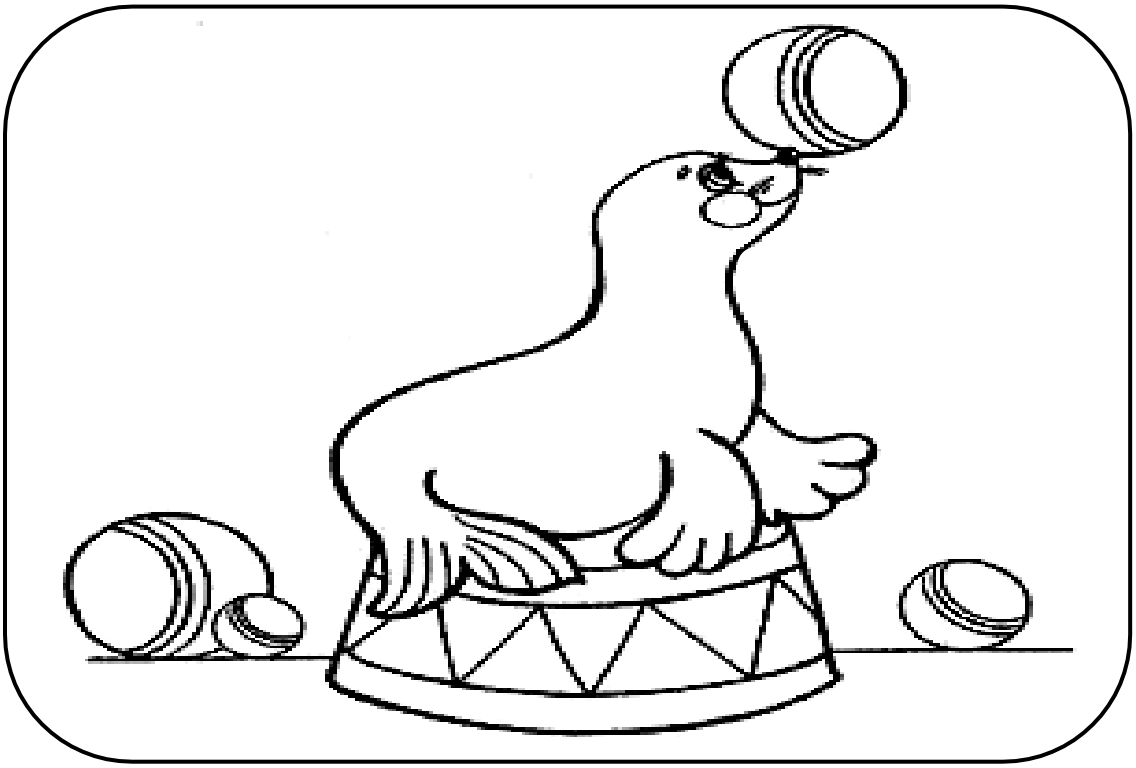

La foca tiene 1 pelota. En el suelo hay 3 pelotas más. Si las juntamos todas, ¿cuántas pelotas tenemos?

La foca tiene ☐ 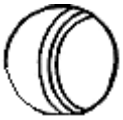

En el suelo hay ☐ 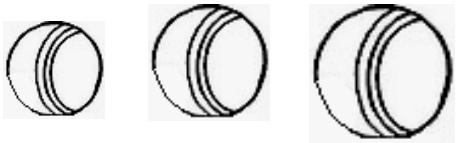

¿Cuántas pelotas tenemos?

☐ + ☐ = ☐ pelotas

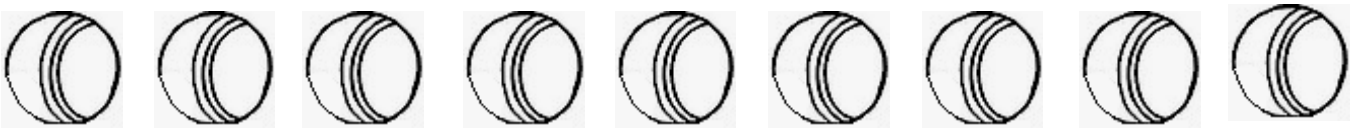

Colorea las pelotas que tenemos.

WEBDELMAESTRO.COM
(cc) BY-NC-SA